4.

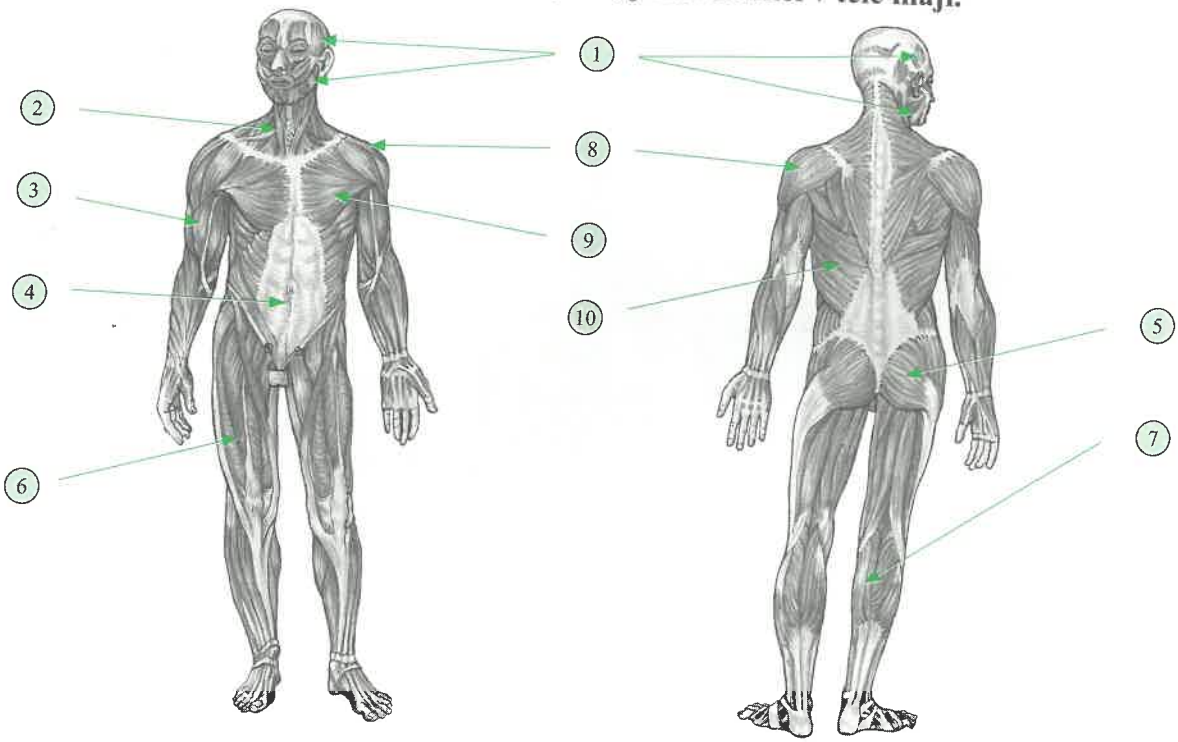

Pojmenujte svaly označené šipkami a napište, jakou funkci v těle mají.

1. .....
2. .....
3. .....
4. .....
5. .....
6. .....
7. .....
8. .....
9. .....
10. .....

5.

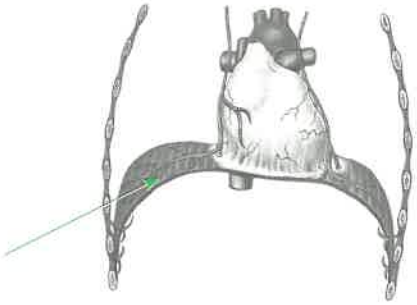

Napište název a význam označeného svalu.

.....

.....

6. Nakreslete schematický obličej člověka vyjadřující jednu ze základních emocí (např. údiv, odpor, radost). Šipkami v kresbě vyznačte, které svaly jsou přitom zapojeny.

Poznámky:

str. 34–39